KIS FÜLES

HÉT NÉGYES EGYENLŐ SZÁZ!

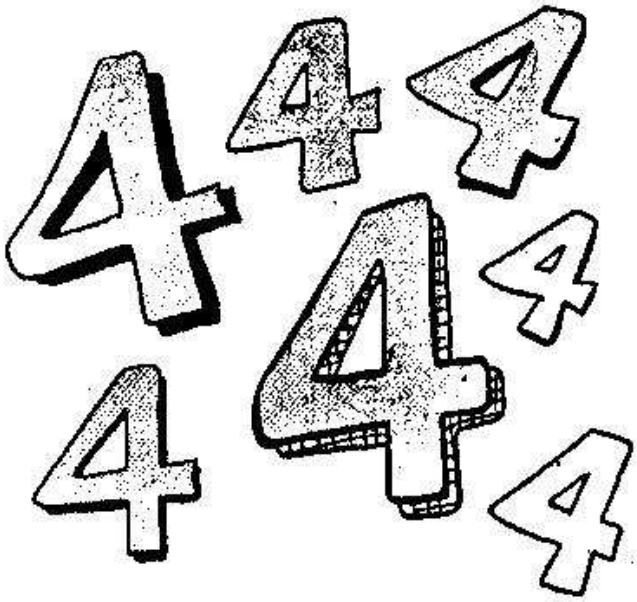

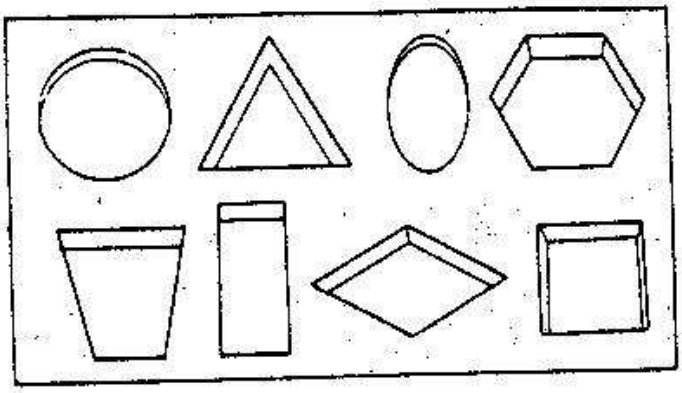

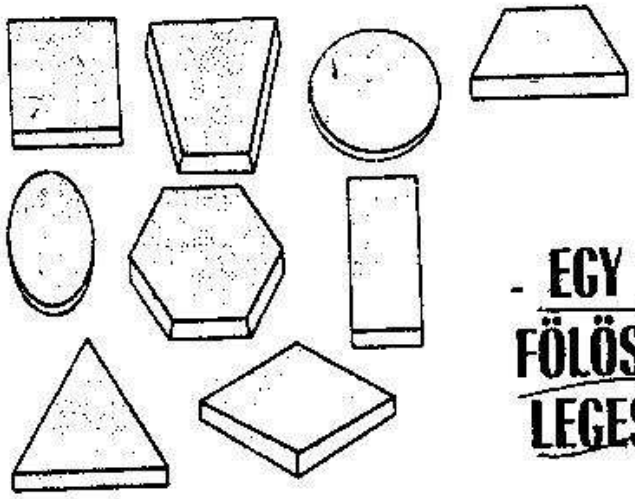

Hogyan helyezed el a hét négyest, és milyen számtani jeleket teszel közéjük, hogy a végösszeg 100 legyen?

EGY FÖLÖSLEGES

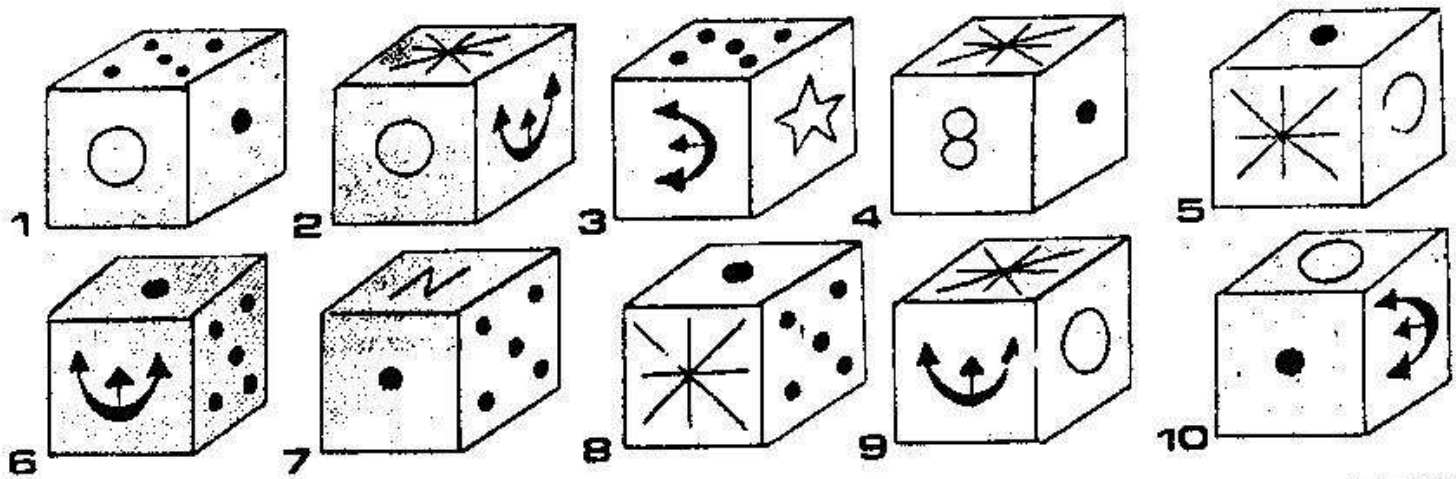

A felső négyszögben látható mértani ábrák alul ismétlődnek, bár más szögből rajzolták le mindet. Ha sikerül gondolatban valamennyit belleszteni a helyére, egyetlen ábra megmarad. Melyik ez?

TÉR – JÁTÉK

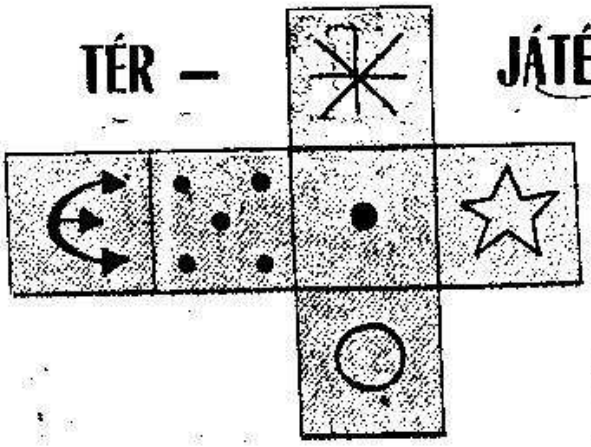

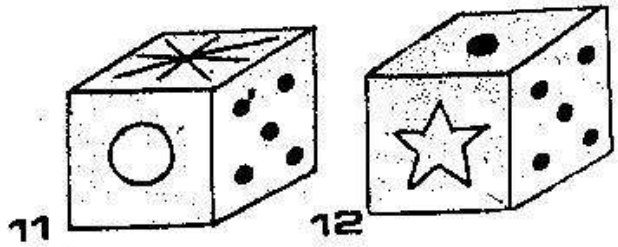

Hajtsd össze – gondolatban – az itt látható kockapalástot és döntsd el, van-e a tizenkét kocka között olyan, amelyik vele azonos mintájú? (Vigyázat, esetleg több is akad, mint egyetlenegy!)